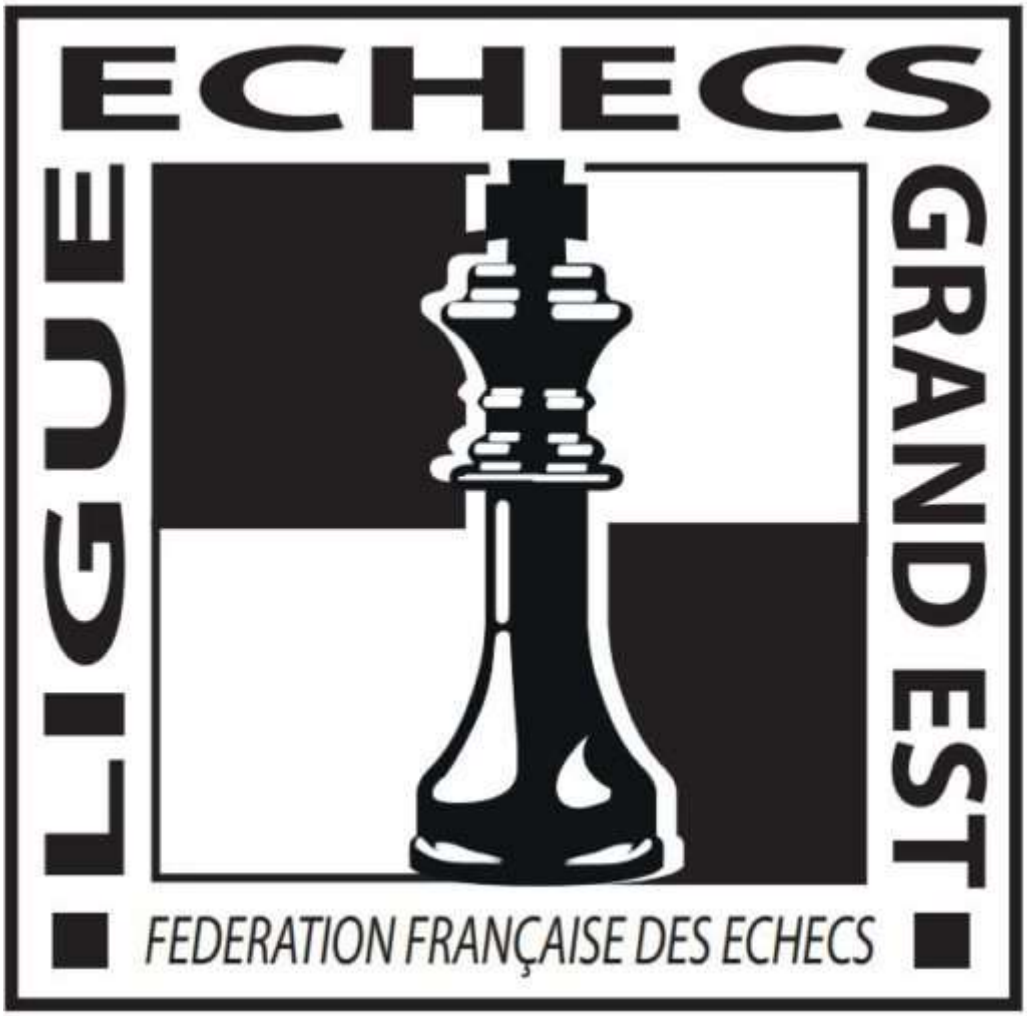

Les diagrammes de Noël

.

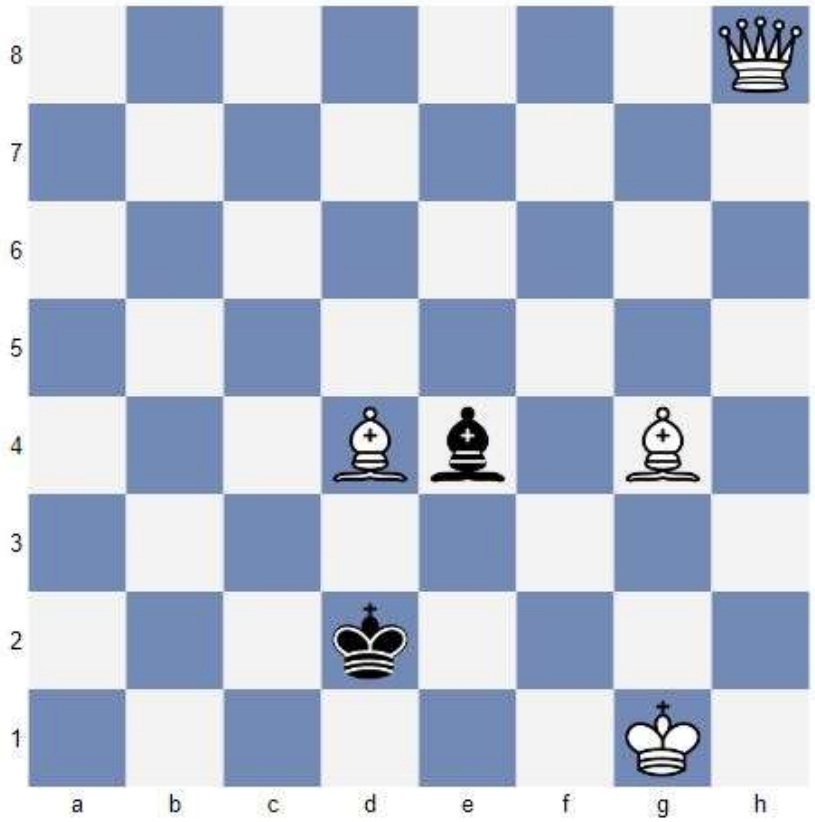

Diagramme de Noël n°1

Les blancs jouent et matent en trois coups

La solution :

1	♗a1	#2	♗d3	#2

1...♔e3 2.♕e5 ♔d3 3.♕c3#

1...♔c2 2.♕c3+ ♔b1 3.♕b2#

1...♗f3 2.♕c3+ ♔e2 *(2...♔d1 3.♗xf3#)* 3.♗xf3#

1...♗c2 2.♕b2

- 2...♔e3 3.♕d4#
- 2...♔d3 3.♕d4#
- 2...♔e1 3.♕c3#

2	♕d4	#1	♔c2	#1

2...♔e1 3.♕c3#

2...♔c1 3.♕b2#

3	**♕b2#**

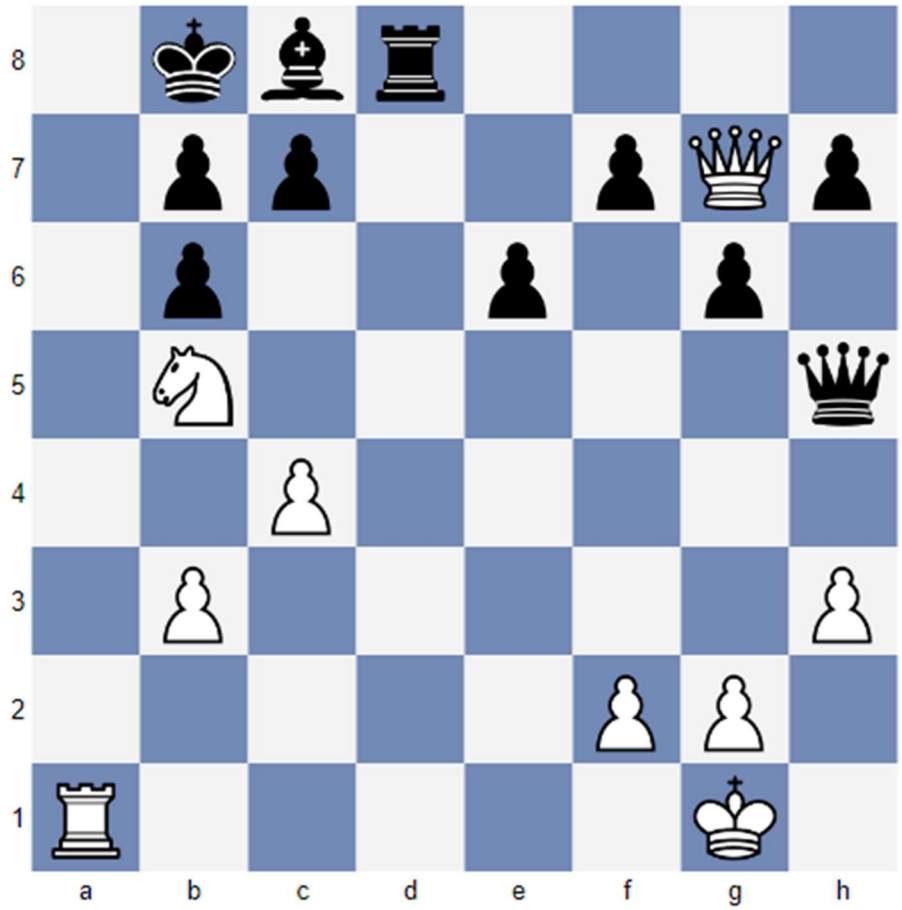

Diagramme de Noël n°2

Les blancs jouent et matent en 3 coups

La solution :

1- Ta8++ !! , RxTa8
2- Da1+ !! , Rb8
3- Da7

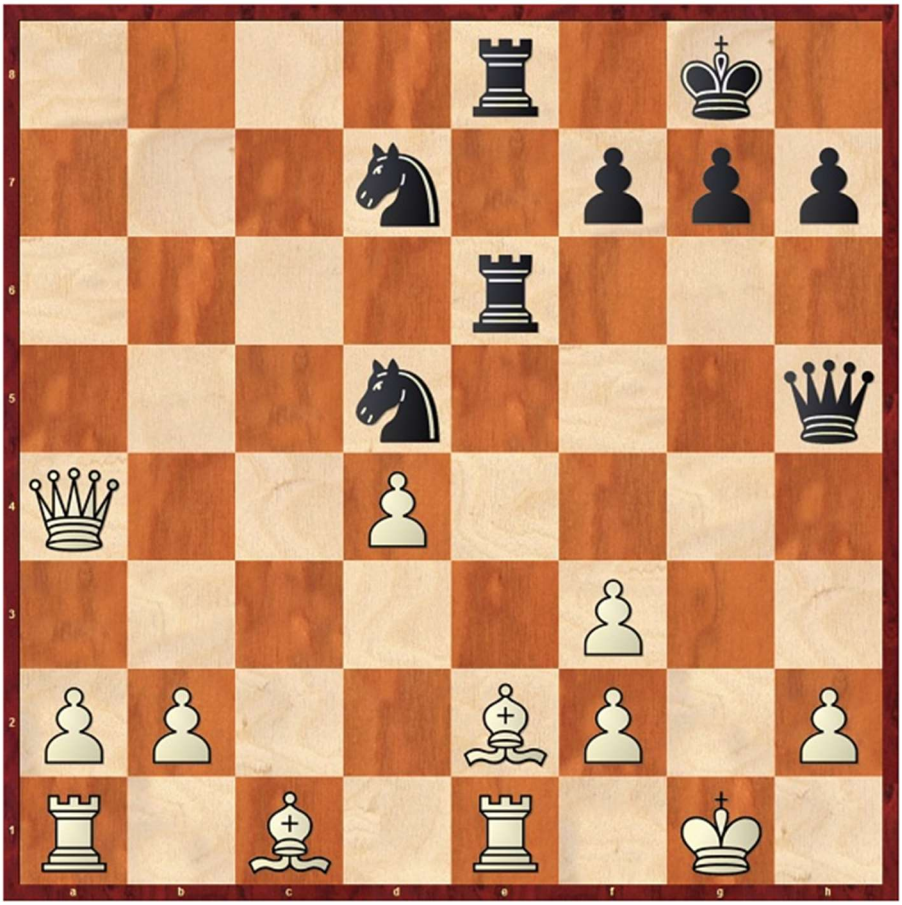

Diagramme de Noël n°3

Les noirs jouent et matent en 3 coups

La solution :

1 – … , Tg6+

2 – Rh1 , Dxf3+

3 – Fxf3 , Txe1#

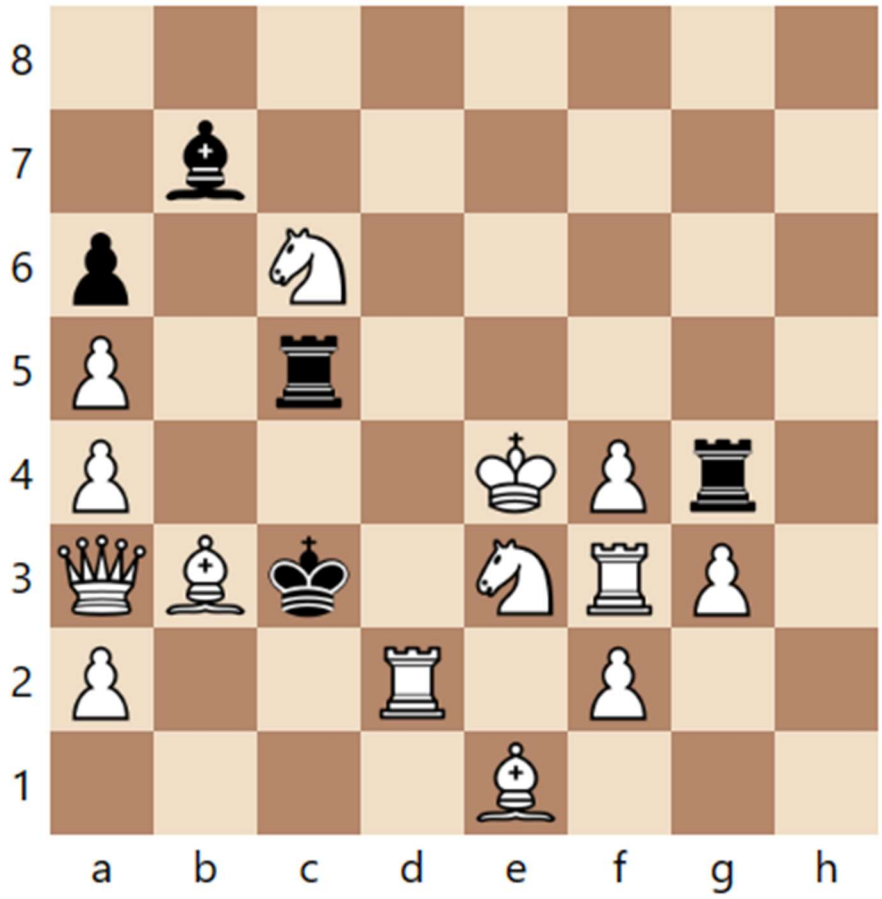

Diagramme de Noël n°4

Les Blancs jouent et gagnent

La solution :

Les Blancs ont 29 coups possibles et tous les coups font mat !

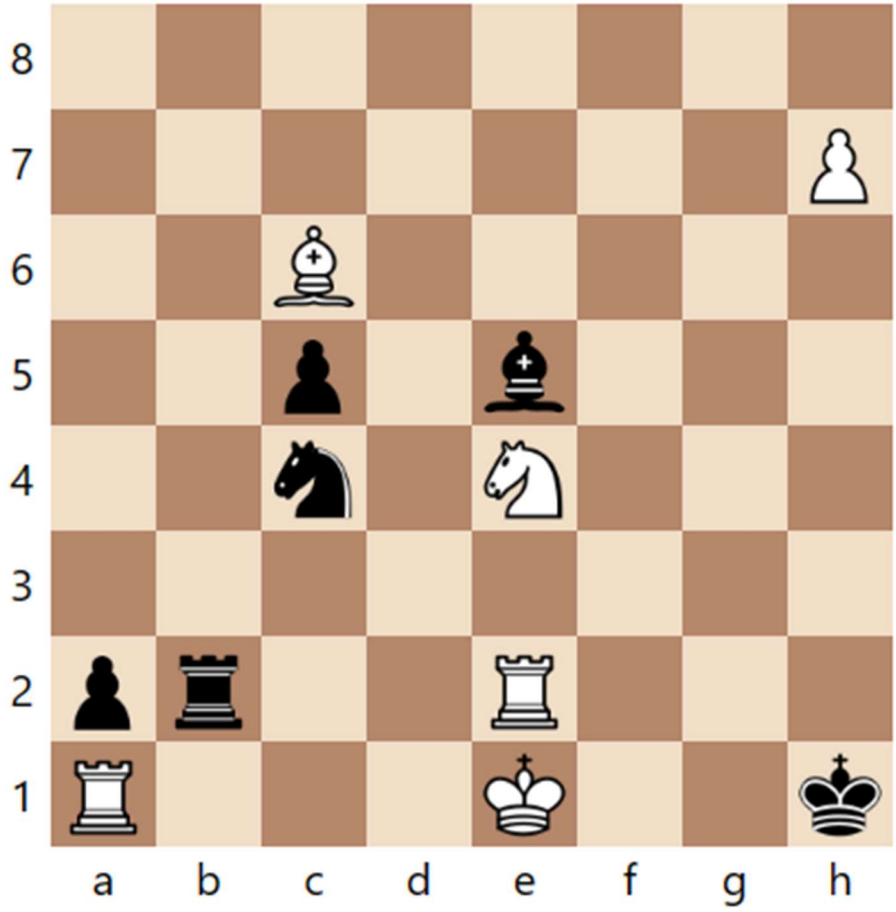

Diagramme de Noël n°5

Les Blancs jouent et gagnent

La solution :

1. 0-0-0#

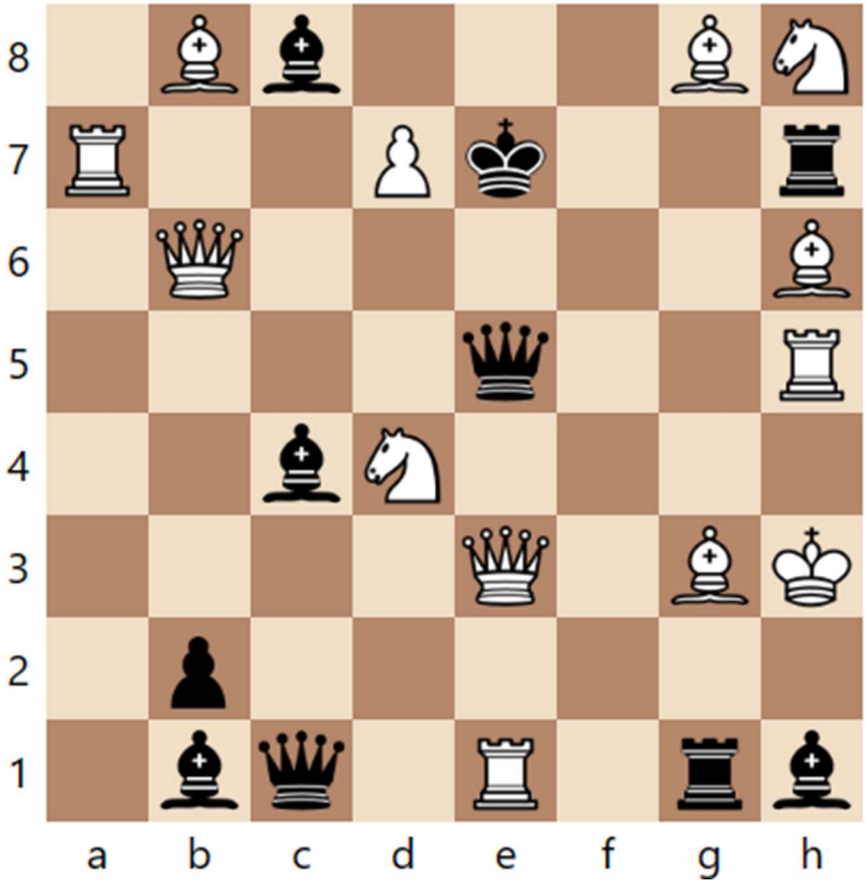

Diagramme de Noël n°6

Les Blancs jouent et gagnent

La solution :

1. Da3#

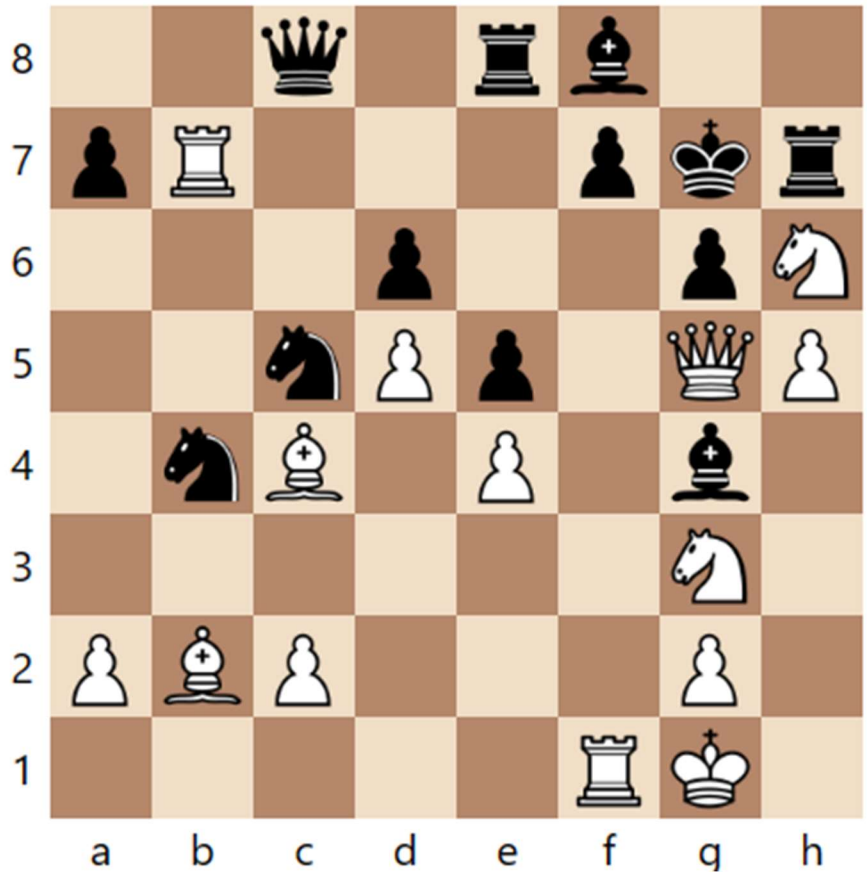

Diagramme de Noël n°7

Les Blancs jouent et gagnent

La solution :

1. dxe6#

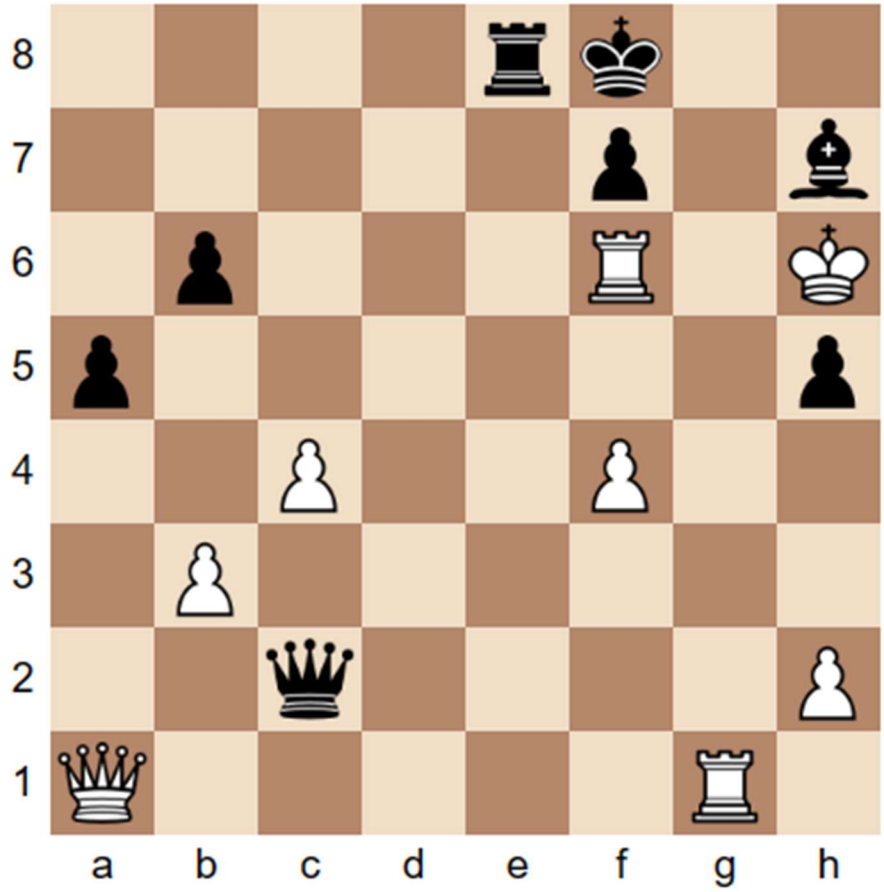

Diagramme de Noël n°8

Les Blancs jouent et matent en 3 coups

La solution :

1. Txf7+ Rxf7 2. Tg7+ Re6 3. De5#

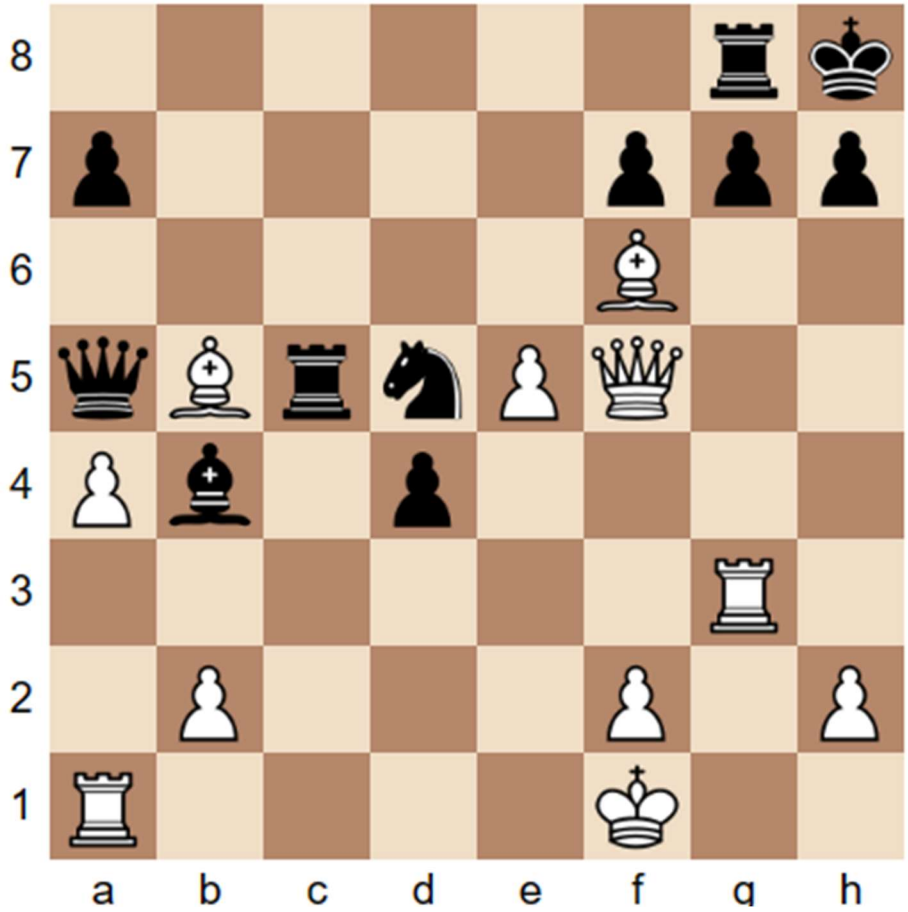

Diagramme de Noël n°9

Les Blancs jouent et matent en 3 coups

La solution :

1. Dxh7+ Rxh7 2. Th3+ Rg6 3. Fd3#

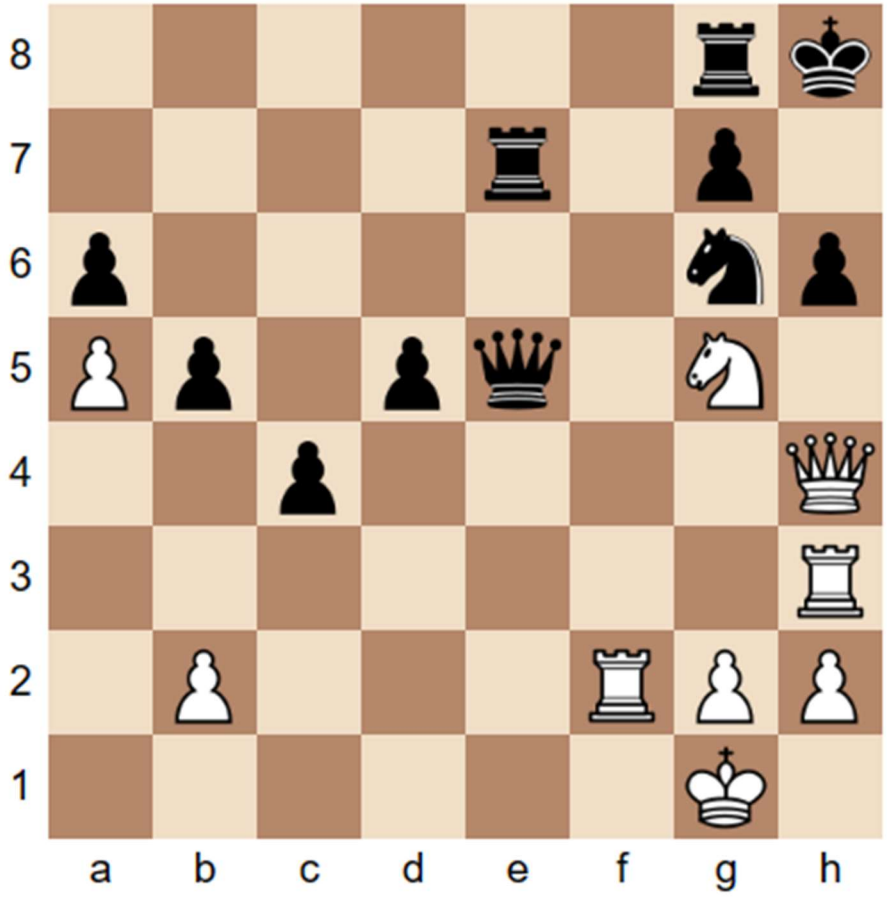

Diagramme de Noël n°10

Les Blancs jouent et matent en 3 coups

La solution :

1. Dxh6+ gxh6 2. Txh6+ Th7 (2… Rg7 3. Th7#) 3. Txh7#

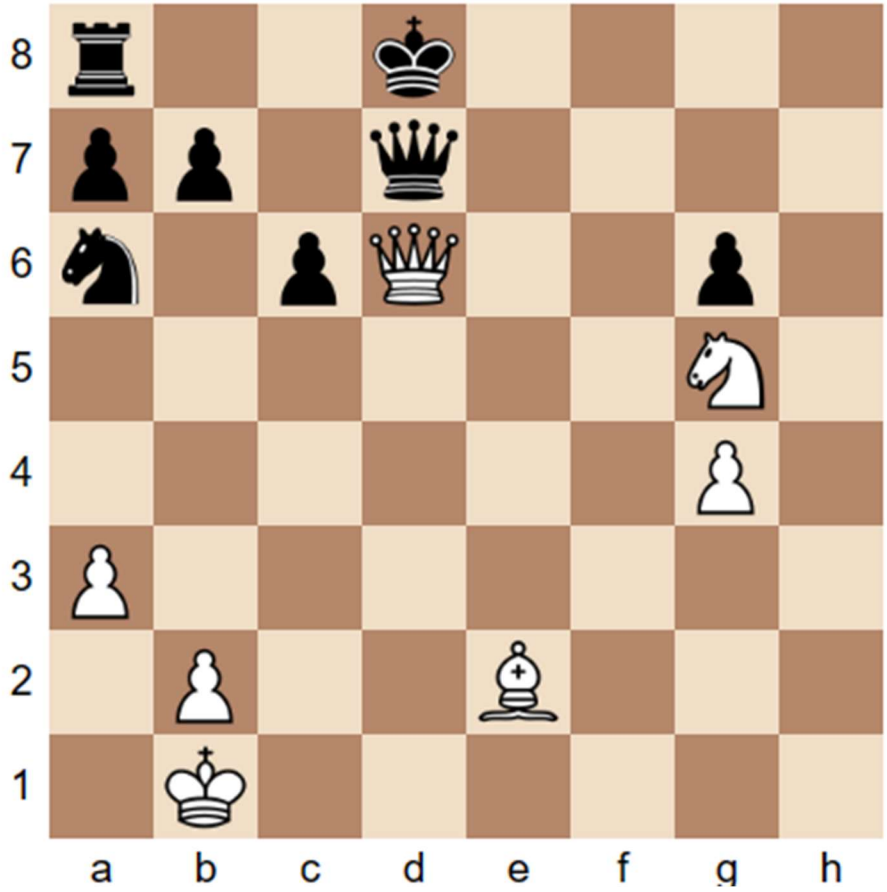

Diagramme de Noël n°11

Les Blancs jouent et matent en 3 coups

La solution :

1. Ce6+ Rc8 (1… Re8 2. Df8#) 2. Df8+ Dd8 3. Dxd8#

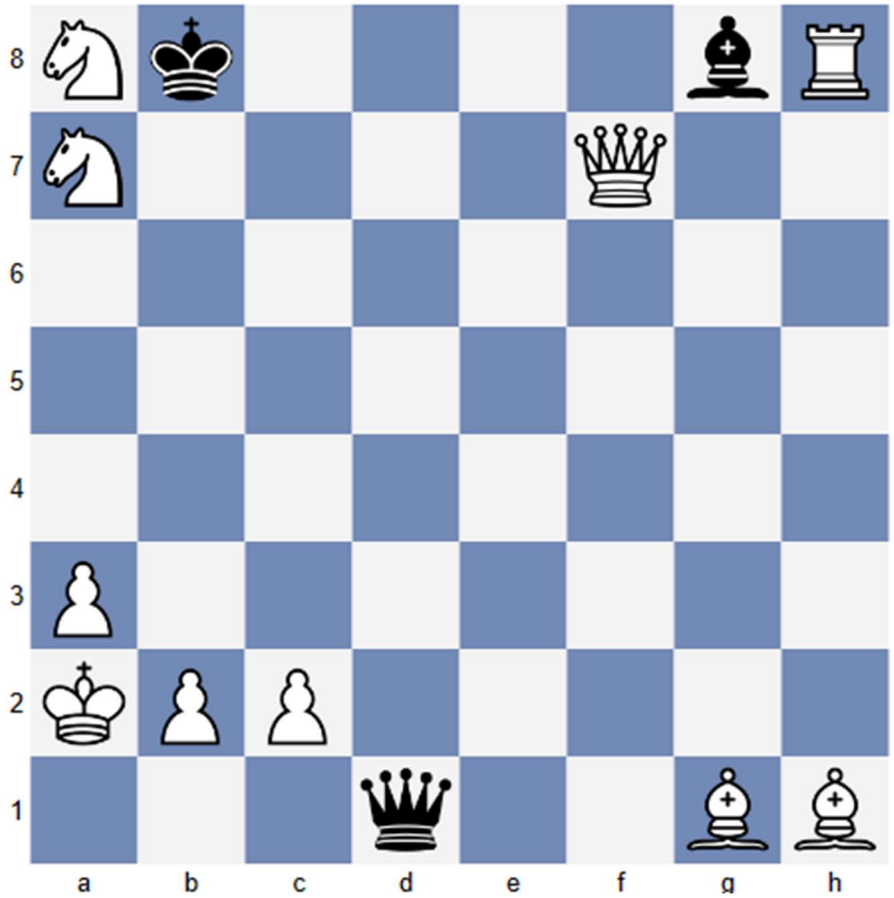

Diagramme de Noël n°12

Les Blancs jouent et gagnent

La solution :

1. Db3#

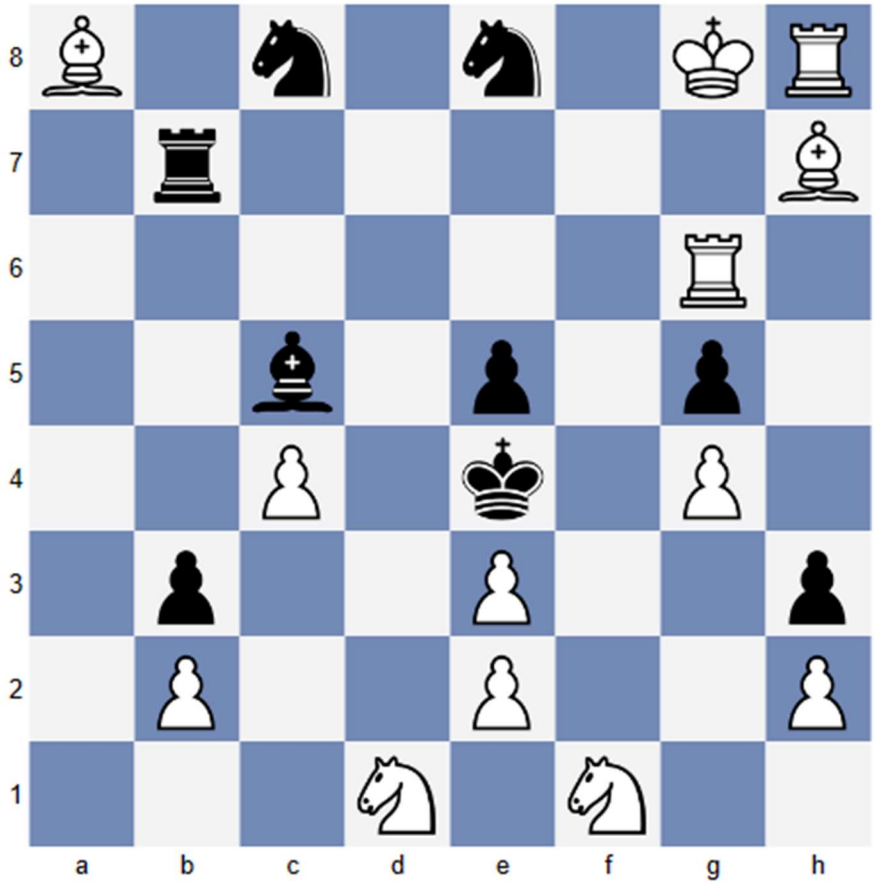

Diagramme de Noël n°13

Quel coup permet aux Blancs de ne pas faire Echec et Mat en 1 coup ?

La solution :

1. Tc6+, les Noirs peuvent continuer par 1… Txh7

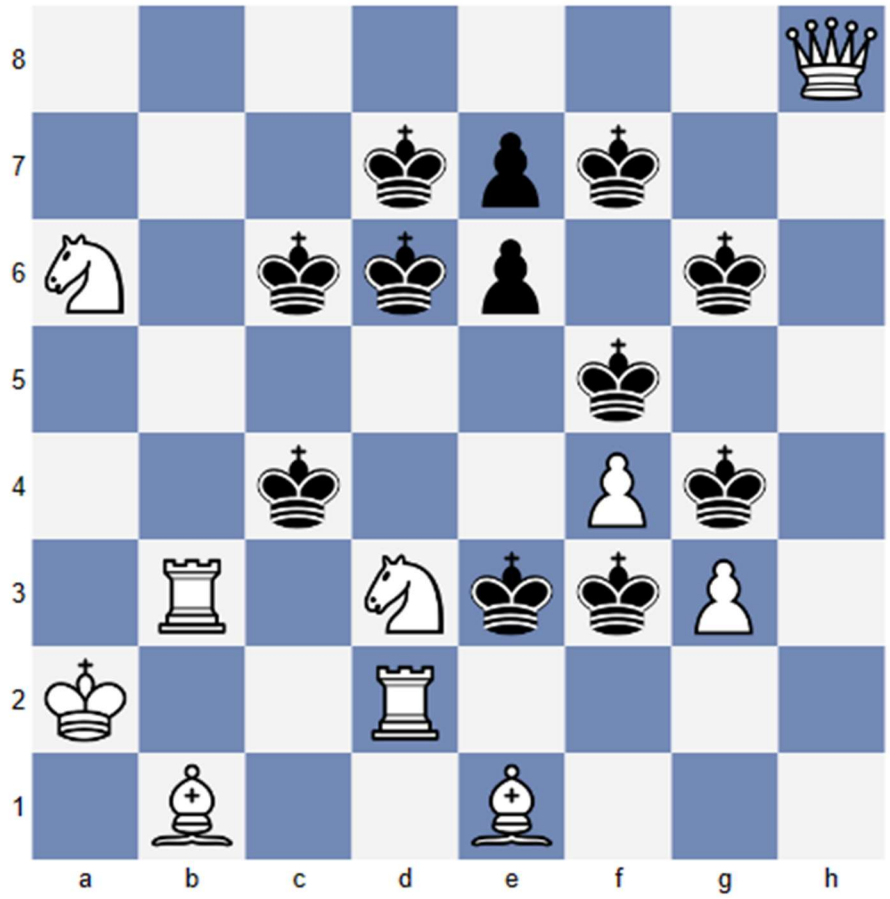

Diagramme de Noël n°14

Les Blancs jouent et matent tous les Rois Noirs en 1 coup

La solution :

1. Ce5#